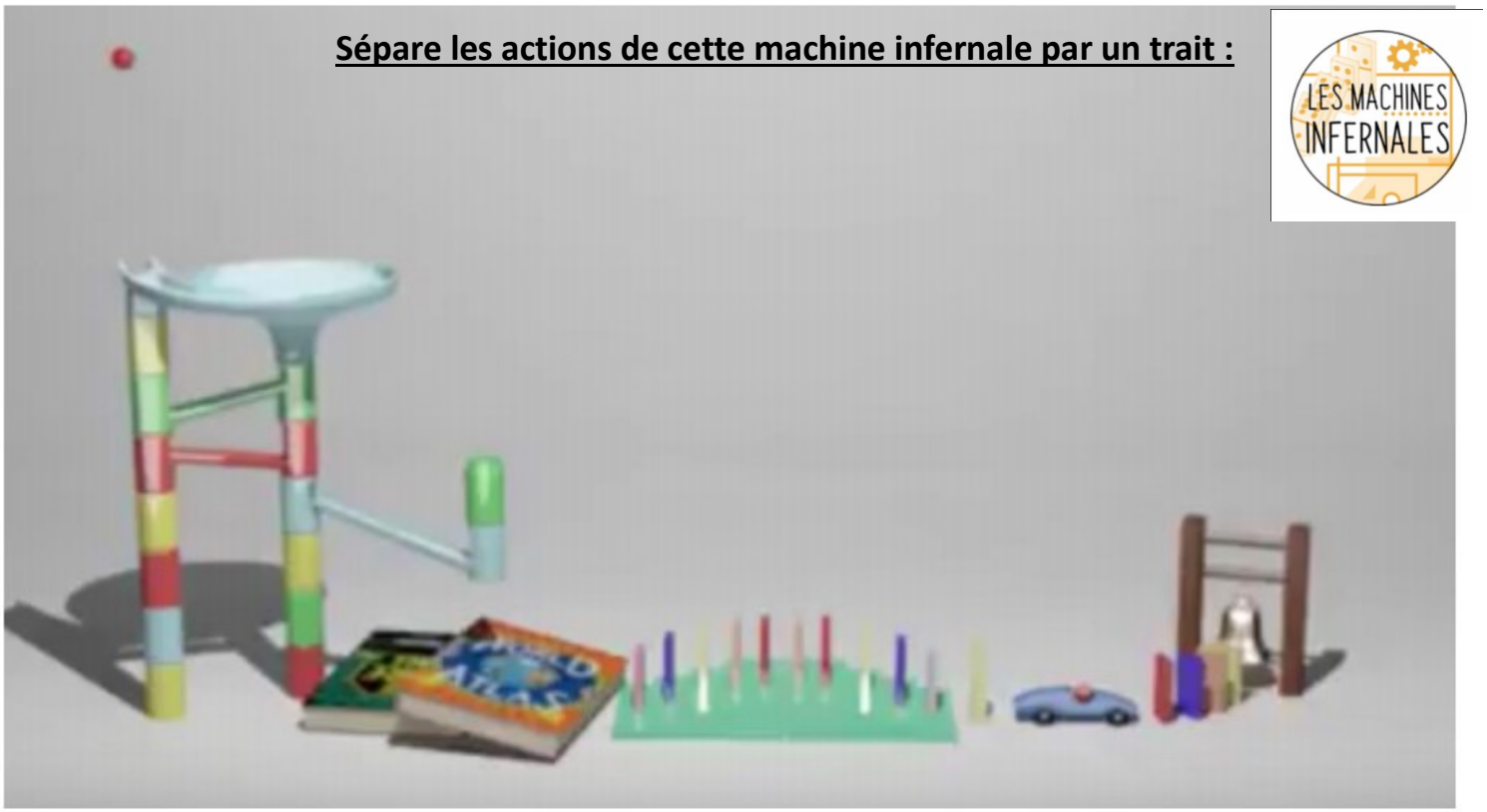

Exemple de réponse possible

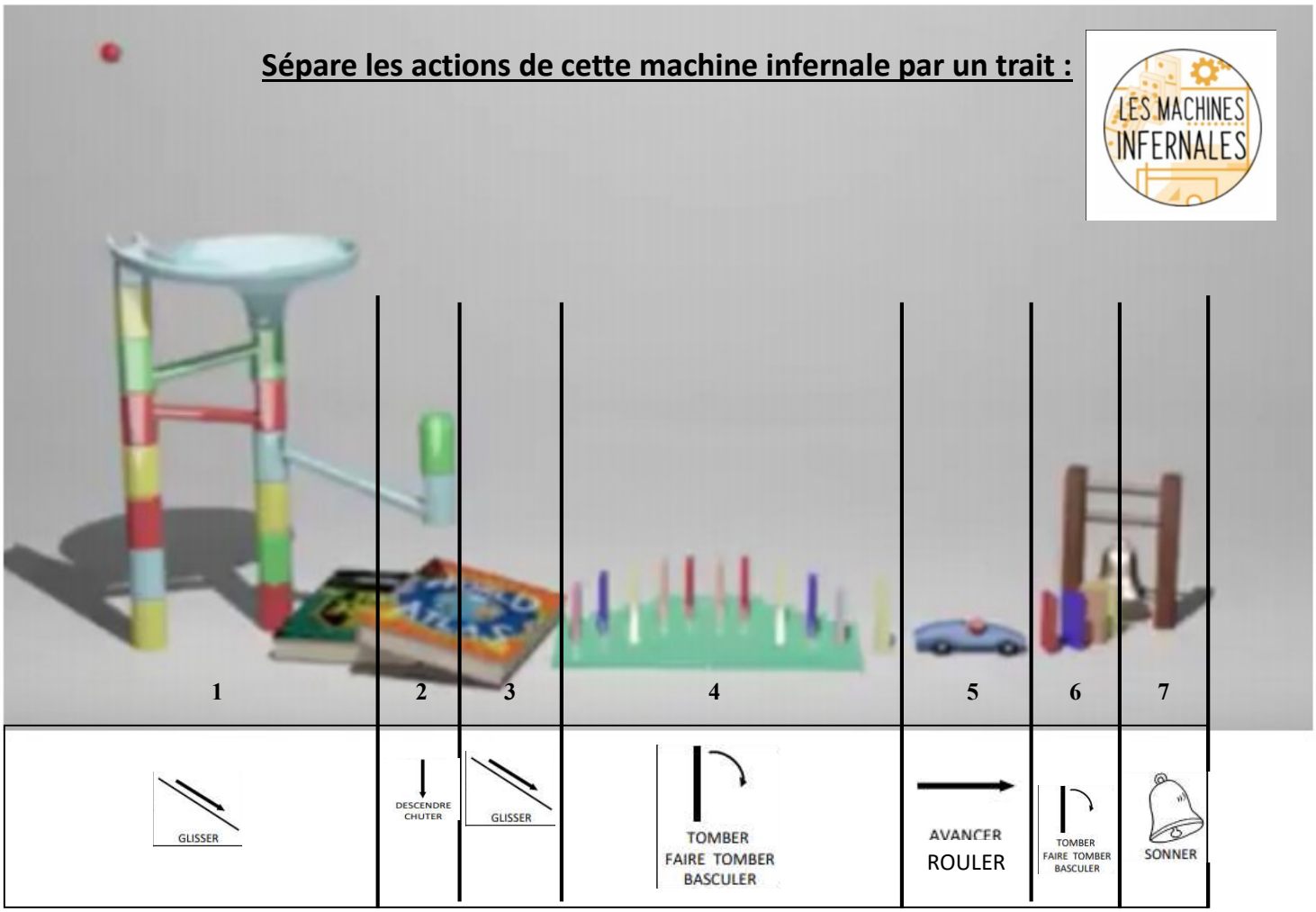

Explique l'action qui a lieu pour chaque photographie

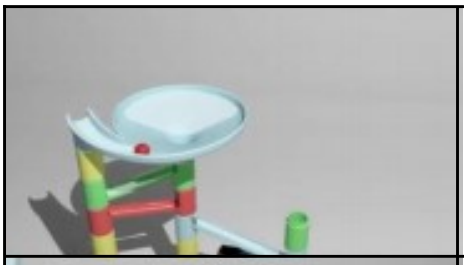	
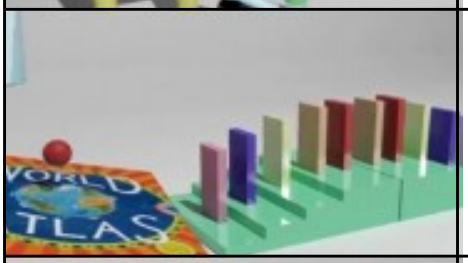	
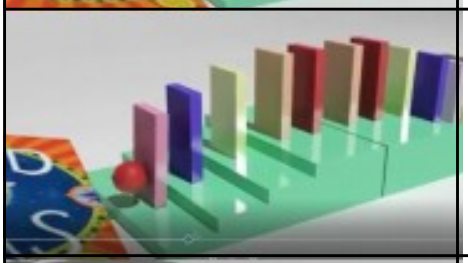	
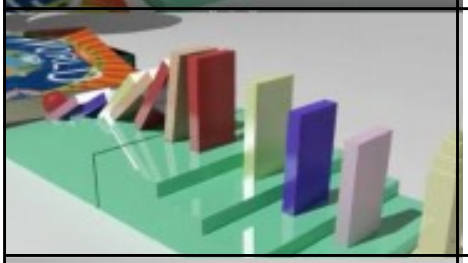	
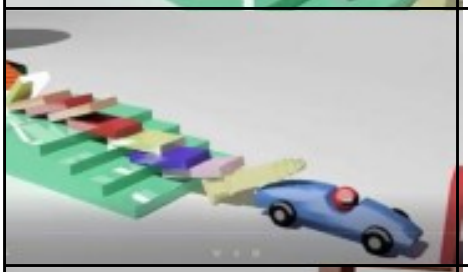	
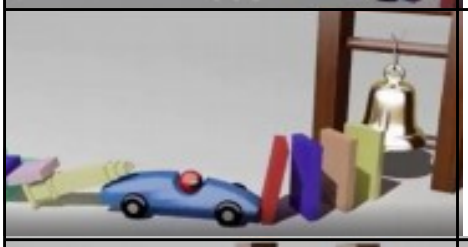	
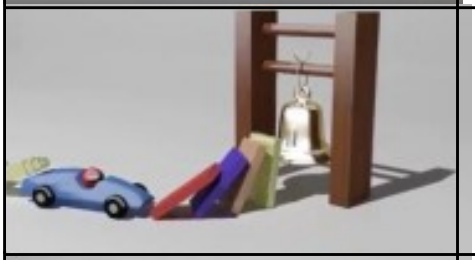	
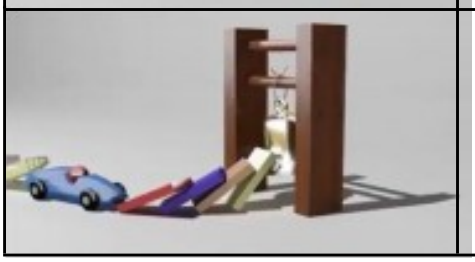	

1 ACTION → **1 ACTION**

1 CAUSE → **1 EFFET**

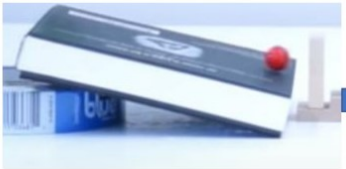

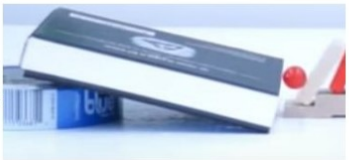

La bille roule sur le plan incliné donc le domino bascule.

alors

c'est pourquoi

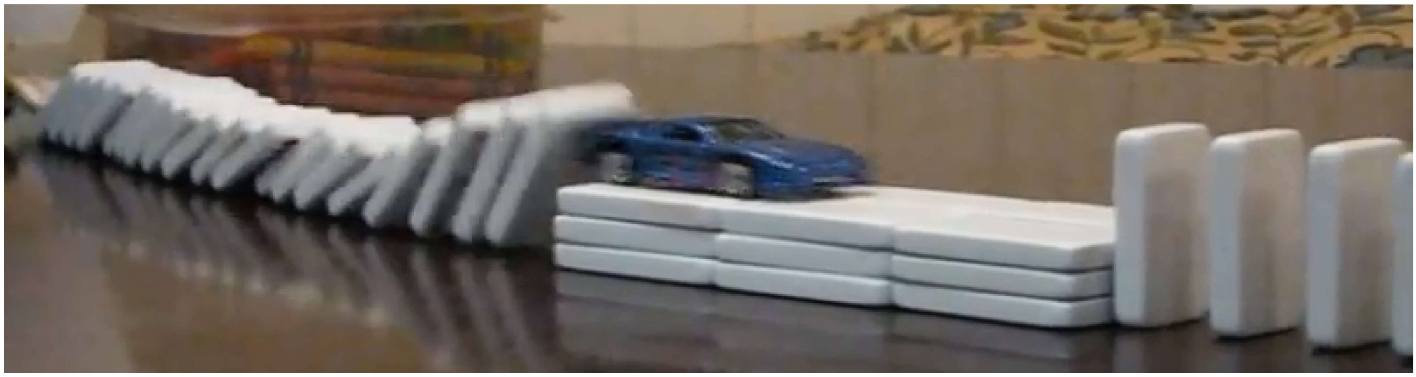

Sur cette photographie, identifie par une flèche la cause et son effet.

Rédige une phrase utilisant les mots cause et effet pour décrire cette action en utilisant le mot donc :

_____

_____

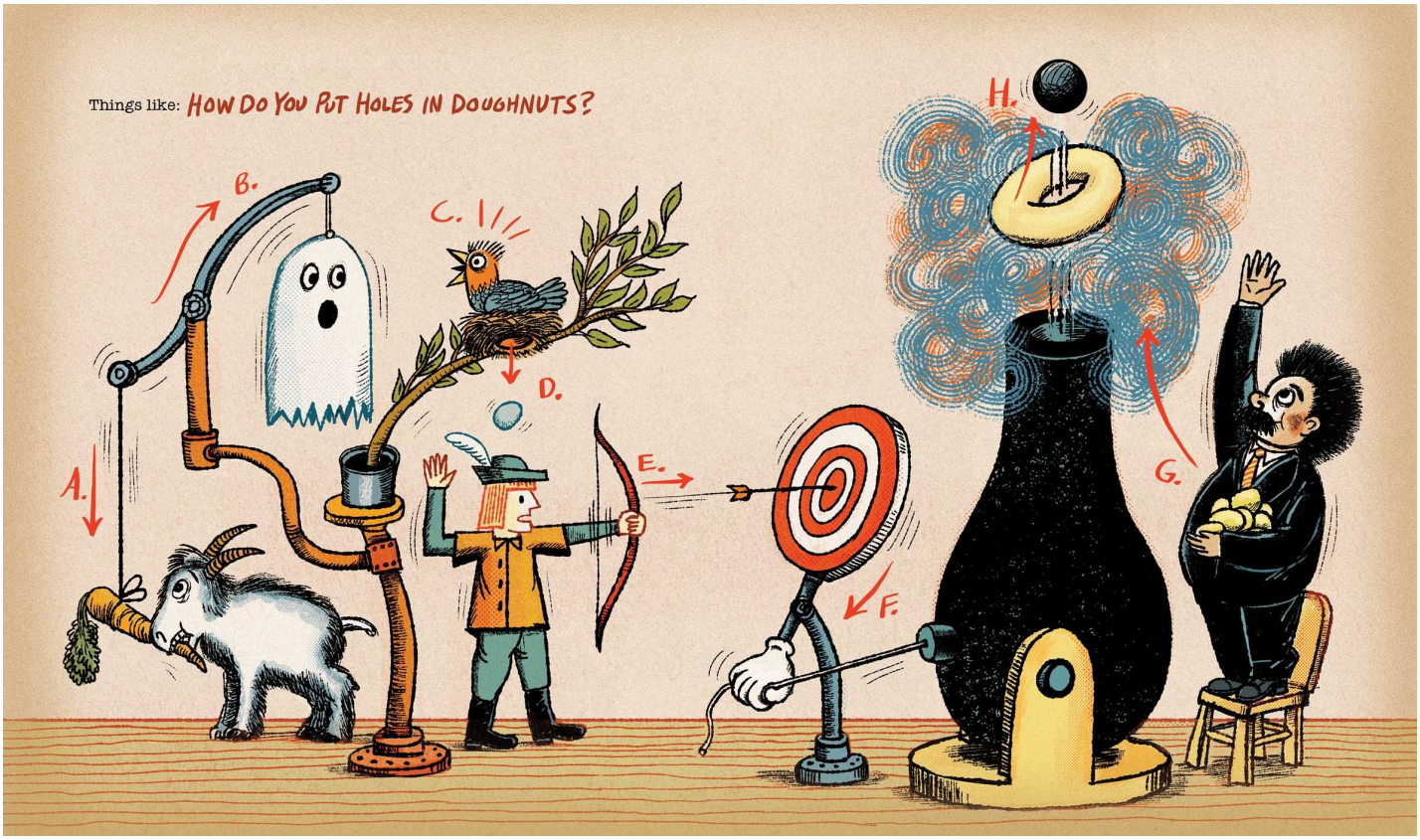
Things like: HOW DO YOU PUT HOLES IN DOUGHNUTS?
A.
B.
C.
D.
E.
F.
G.
H.

Support Evaluation?