# 1 ETAPE = 2 ACTIONS

## 1 ACTION

## 1 CAUSE

## 1 ACTION

## 1 EFFET

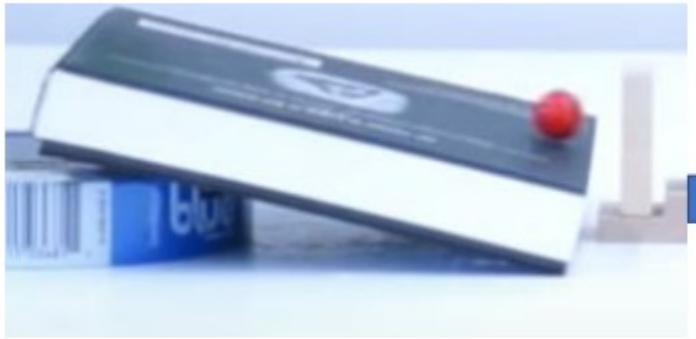

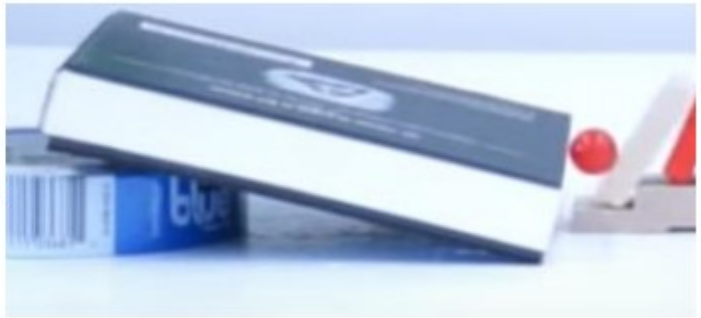

La bille roule sur le plan incliné donc le domino bascule.

alors

c’est pourquoi

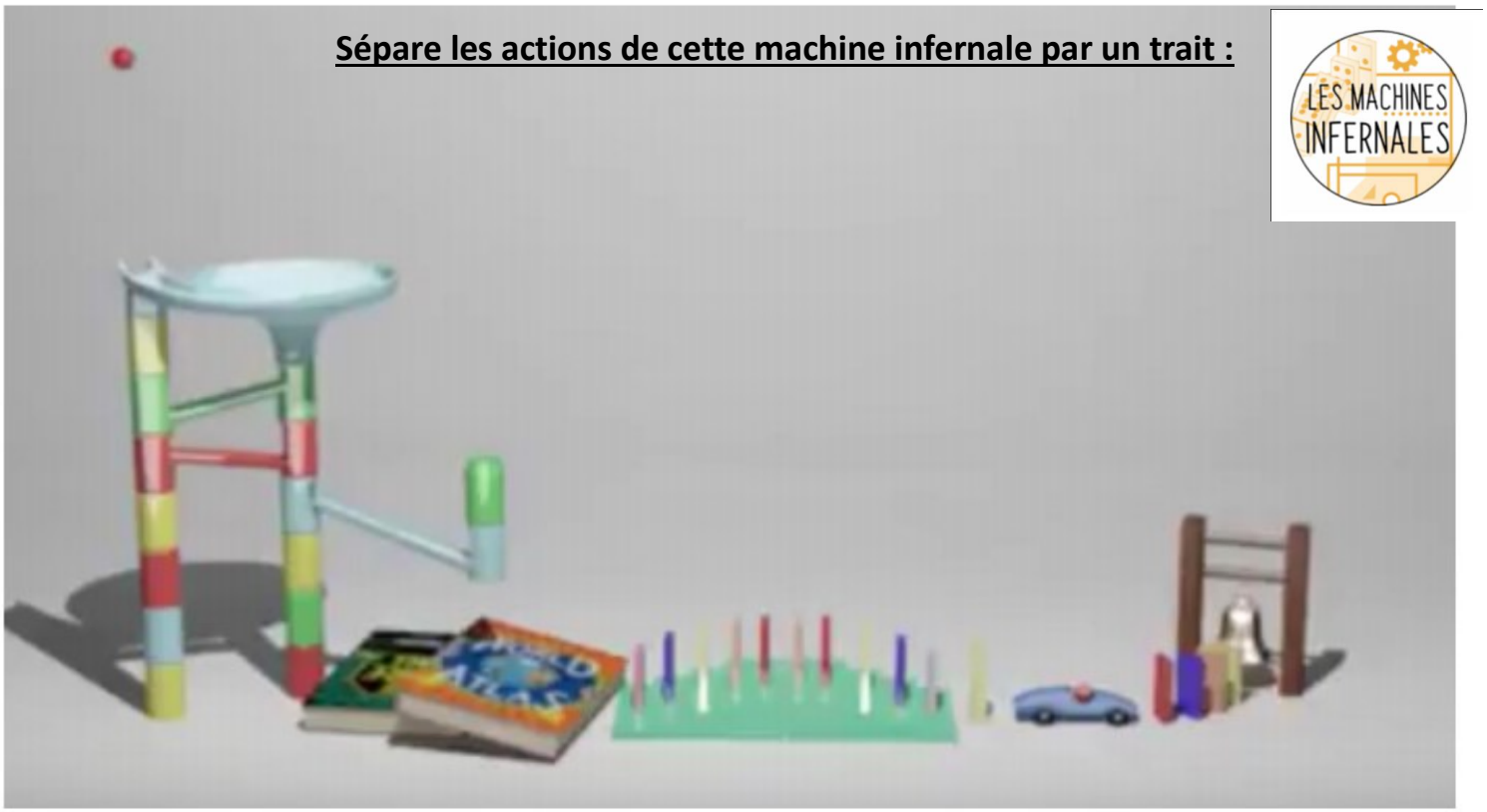


*Exemple de réponse possible*

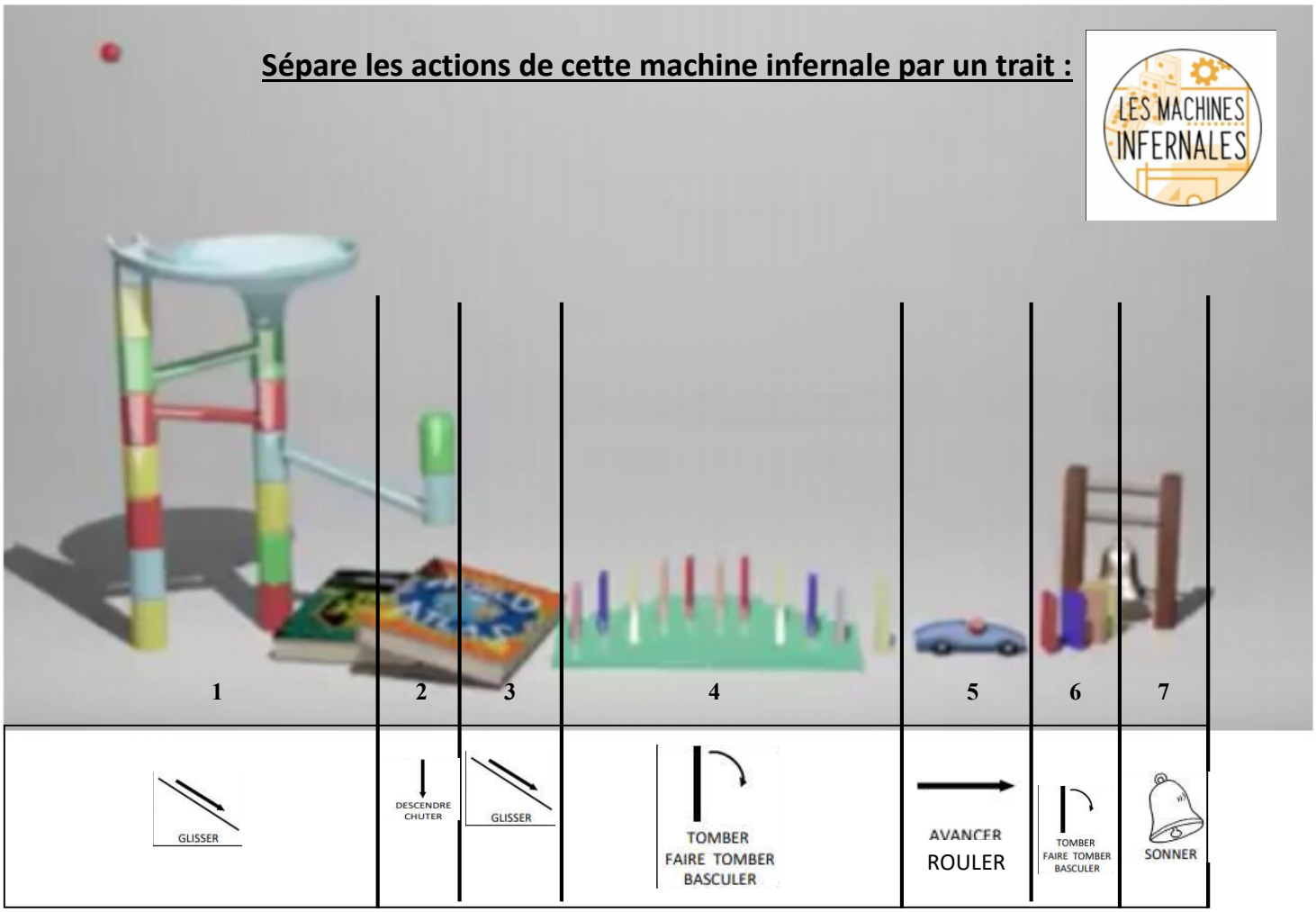

**Explique l'action qui a lieu pour chaque photographie**

| | |
|---|---|
| 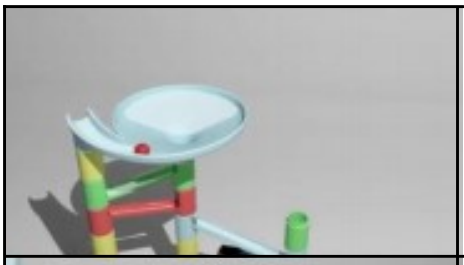 | |
| 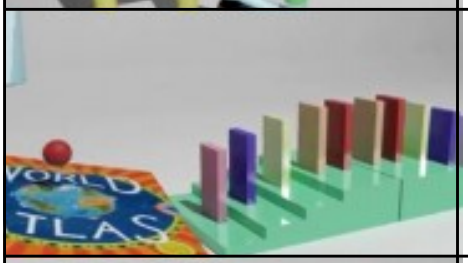 | |
| 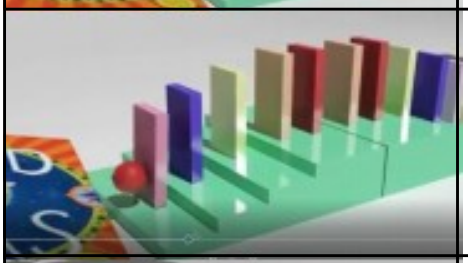 | |
| 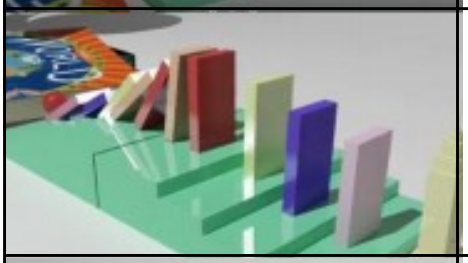 | |
| 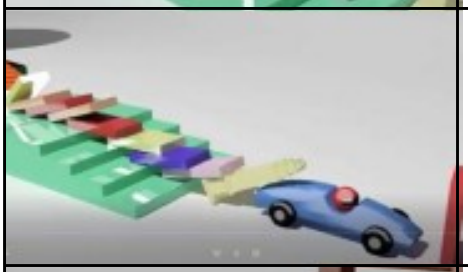 | |
| 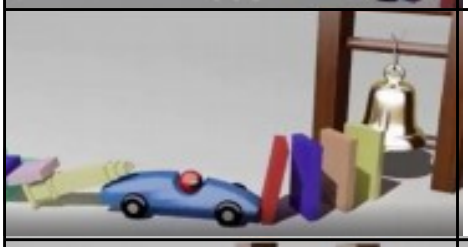 | |
| 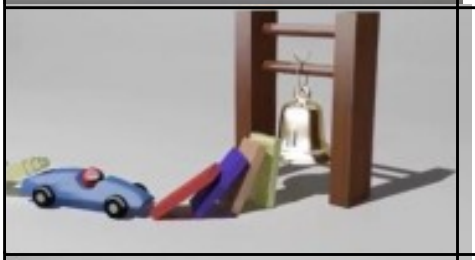 | |
| 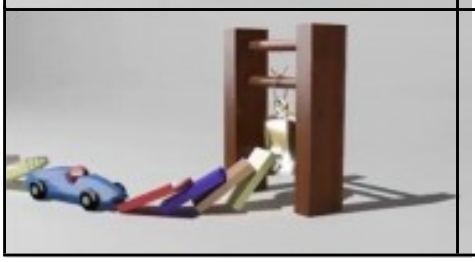 | |

**1 ACTION** → **1 ACTION**

**1 CAUSE** → **1 EFFET**

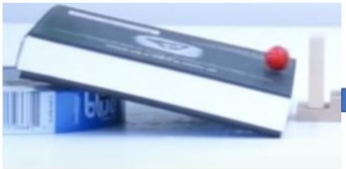

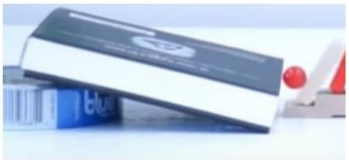

La bille roule sur le plan incliné donc le domino bascule.

alors

c'est pourquoi

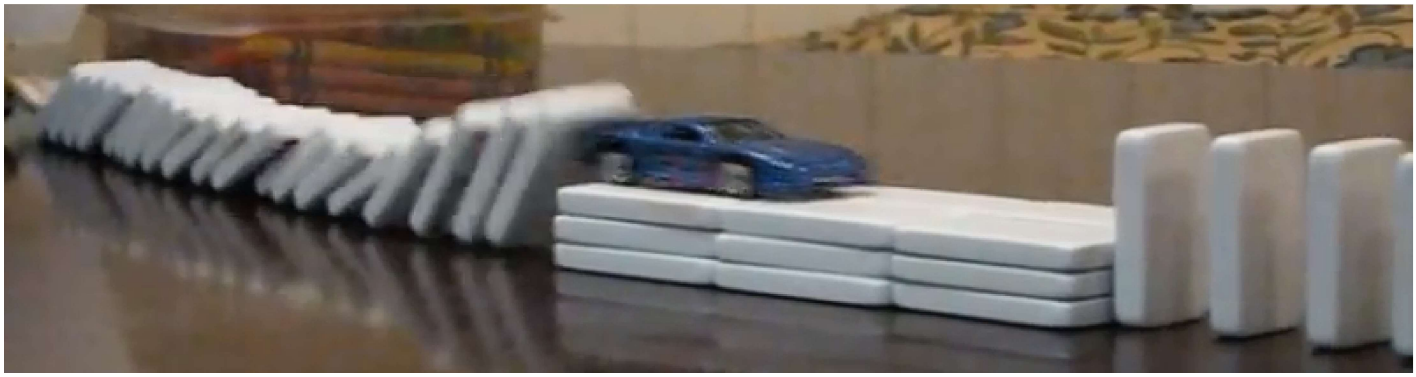

**Sur cette photographie, identifie par une flèche la cause et son effet.**

**Rédige une phrase utilisant les mots cause et effet pour décrire cette action en utilisant le mot donc :**

_____

_____

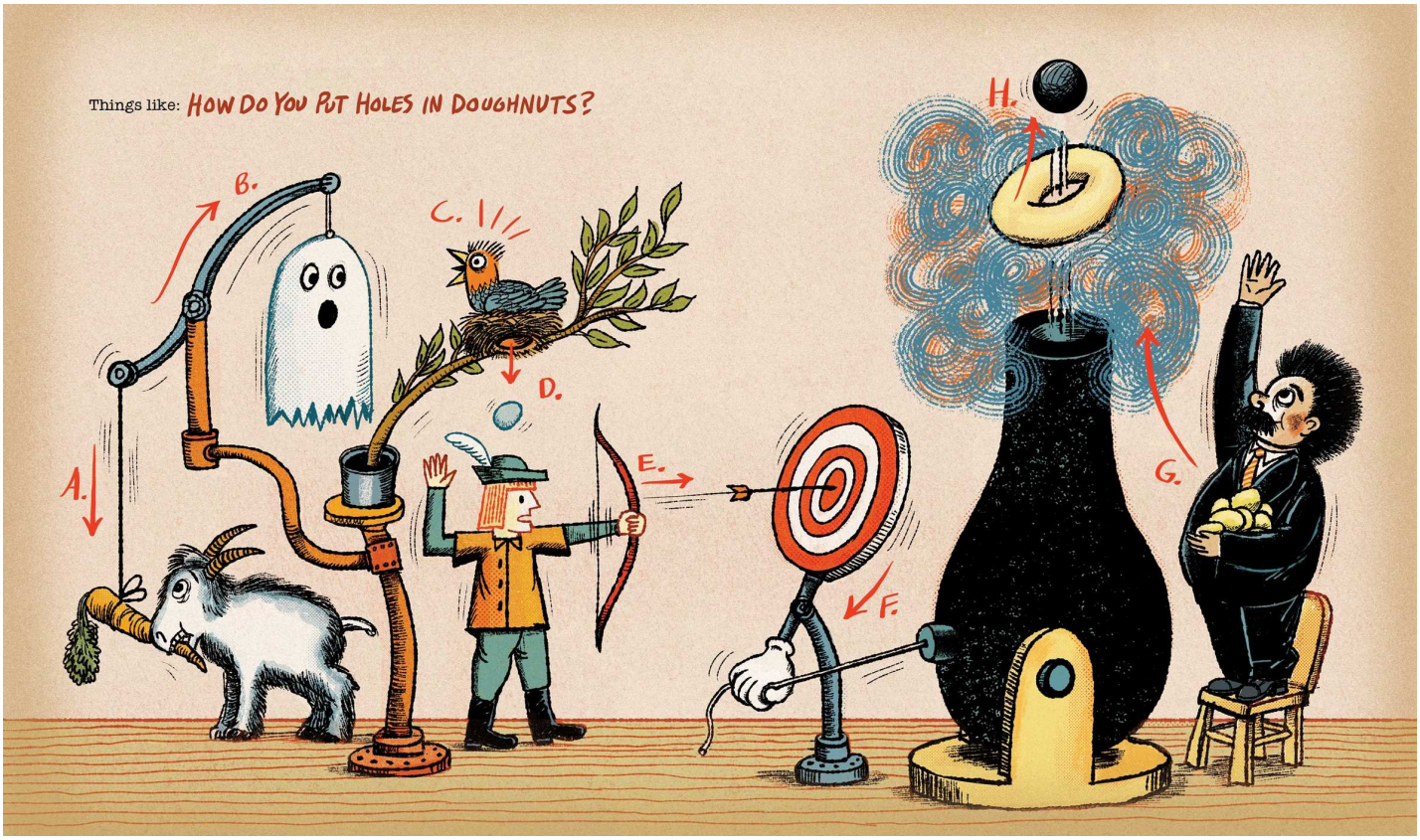
Things like: HOW DO YOU PUT HOLES IN DOUGHNUTS?
A.
B.
C.
D.
E.
F.
G.
H.