Savoir reconnaître quelques solides usuels

- **Un solide est une forme géométrique qui a un volume.**

Une figure plane: 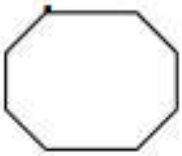 un solide : 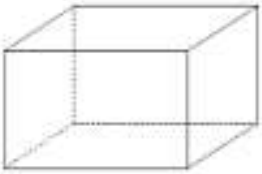

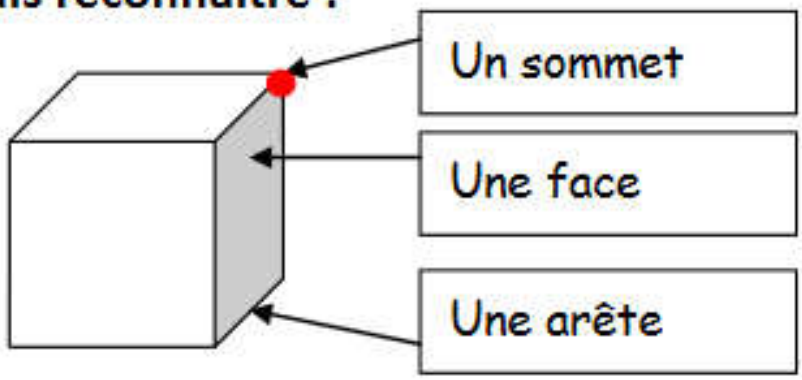

- **Je sais reconnaître :**

- **Les principaux solides sont :**

le cube	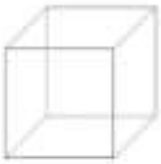	**6 faces carrées** **8 sommets** **12 arêtes**
le pavé	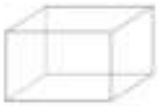	**6 faces rectangulaires** **8 sommets** **12 arêtes**

le cône 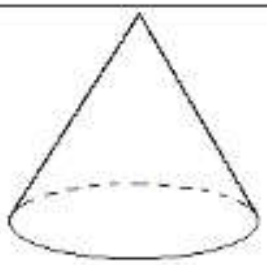	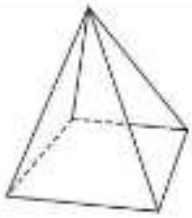 **la pyramide**
le cylindre 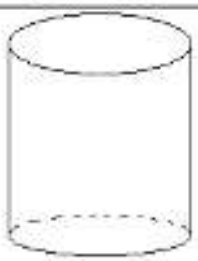	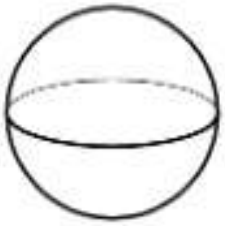 **la sphère**